97-ASL
通識教育
(今日中國)

香港考試局
一九九七年香港高級程度會考

通識教育(今日中國) 高級補充程度

本試卷必須用中文作答
兩小時三十分鐘完卷(上午九時至上午十一時三十分)

1. 本卷設甲、乙、丙三組。甲、丙兩組各佔本單元分數25%，乙組則佔50%。
2. 考生須回答甲、乙兩組全部試題，並自丙組選答一題。考生宜分別用四十分鐘作答甲、丙兩組，及用七十分鐘作答乙組試題。
3. 各題答案須寫在同一答題簿內。
4. 每題佔分於題末括號內顯示，用以提示答案所需之篇幅；答案可爲一段或若干段。
5. 本科的著重點在測試考生的表達能力，以及能否以清晰、簡明及合乎邏輯的論據支持個人的觀點，而非背誦資料的能力。

甲組 *[佔本單元分數25%]*

本組各題全答。

1. 細閱下列一則有關中國缺水及水源污染的資料：

> 中國缺水及水源污染嚴重
> 未來廿年一億二千萬人無水飲
>
> 中國水利部部長鈕茂生稱，如再不進行積極的行動以解決部分地區的缺水及水源污染問題，中國在未來二十至三十年內，將有一億二千萬人沒有清潔食水飲用。科學家估計，到2010年，中國將缺乏十億立方米的食水供家居及工業之用。

以上資料所描述的情況對中國工業發展將會造成什麼影響？試加以闡釋。 (10%)

2.

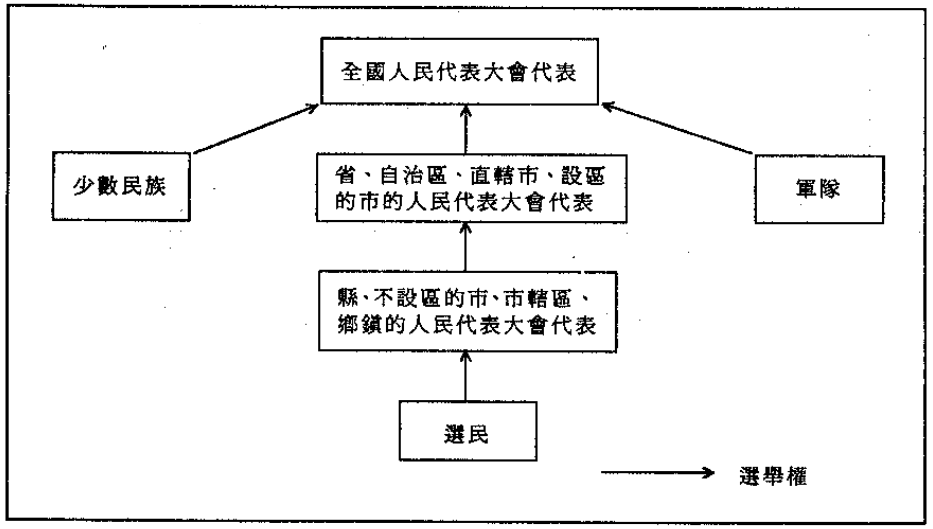

下圖顯示全國人民代表大會(全國人大)代表的選舉制度：

(a) 試參考上述資料，指出全國人大代表的選舉制度的特色。 (5%)

(b) 試根據你在2(a)所提出的答案，評估這一選舉制度在什麼程度上能確保全國人大的代表向人民負責。 (10%)

Provided by dse.life

乙組 *[佔本單元分數50%]*

本組各題**全答**。

3. 細閱下列一則有關中國糧食種植面積的報章節錄：

中國糧食種植面積低於警戒線

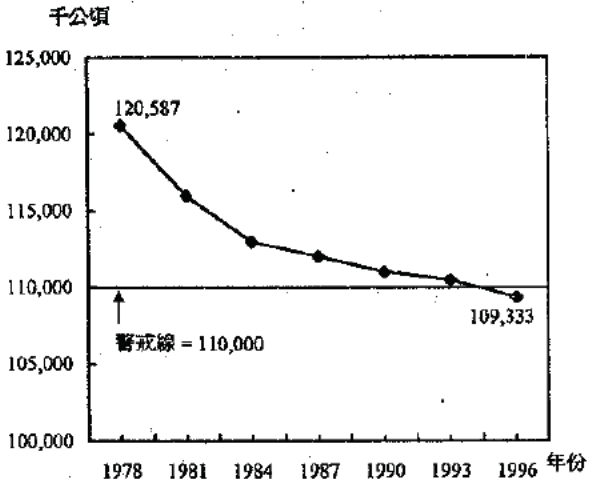

中國去年糧食種植面積下降至一億零九百三十三萬三千公頃，低於一億一千萬公頃的安全警戒線(見右圖)。據專家分析，造成這現象的主要原因有三：

1. 出於利益的考慮，農民不願種糧；
2. 土地浪費嚴重；
3. 投入減少。

中國糧食種植面積走勢圖

(a) 除節錄所列舉的原因外，還有些什麼因素導致中國糧食種植面積在近年出現下降的趨勢？試加以解釋。 (12%)

(b) 上述報章節錄所描述的情況對中國農業發展造成什麼影響？試加以討論。 (13%)

4. 細閱下列一則有關中國經濟的資料：

中國經濟調控運行一覽表 (1992—1995年)

年份 \ 內容	國民生產總值[1]增長率	工業生產增長率	基本建設投資增長率	零售物價增幅	城鎮居民人均收入[2]增幅	農民人均收入增幅	鈔票發行增加量	國家外匯儲備
1992	14%	20.8%	37.6%	5.4%	8.8%	5.9%	550億元	194.43億美元
1993	13.4%	21.1%	70%	13%	10.2%	3.2%	1200億元	212億美元
1994	11.8%	17.5%	40%	21.7%	8%	5%	1400億元	519億美元
1995	10.5%	14%	19%	14.8%	4%	5%	590億元	750億美元

[1]國民生產總值顯示該國在一年內所生產的貨品及提供的服務的市場總值。
[2]人均收入即每人的平均收入。

(a) 上述資料顯示中國經濟在1992至1995年間出現了些什麼重要現象？ (10%)

(b) 試解釋這些現象對中國人民生活及社會所造成的影響。 (15%)

Provided by dse.life

丙組 *[佔本單元分數25%]*

本組選答一題。

5. 中國於1996年3月修訂其《刑事訴訟法》。以下爲有關的報章報導的節錄：

> 保障公民權益　　司法制度大突破
>
> 《刑事訴訟法》修正案主要內容：
>
> — 取消公安收容審查權，超期拘留屬違法
>
> — 一切審判公開，讓民眾監督
>
> — 庭審、辯護律師等方面與國際接軌
>
> — 引入「無罪推定原則」
>
> 全國人大法律委員會副主任蔡誠昨天接受本報記者訪問時說，即將提交人大會議討論的《刑事訴訟法》修正案(主要內容見標題)，是中國司法制度的重大改革，這部法律的修訂，既吸收了外國法律合理的成分，又有別於西方法律。他認爲，若這部經修訂的法律能付諸實行，將更有利於保護公民的合法權益，使中國的民主法制更進一步。

你認爲經修訂後的《刑事訴訟法》能否有效地保障中國人民的權利不受國家或其他人的侵犯？試解釋你的答案。 (25%)

6. 在一節「今日中國」的課堂上，兩名學生有以下的對話：

> 學生甲：　自改革開放後，中國的社會主義制度不斷受到資本主義思想的衝擊，例如拜金主義侵蝕了中國工人的工作熱誠，並對他們的工作操守產生了負面的影響。
>
> 學生乙：　你不用過分擔憂。其實中國現在所實行的是一套具有中國特色的社會主義制度，它既可保留社會主義的優點，又能引入市場經濟可取之處……

(a) 學生甲認爲資本主義思想對中國工人的工作操守產生了負面的影響。你是否同意他的看法？試解釋你的答案。 (13%)

(b) 試代學生乙繼續上述未完的說話，闡釋什麼是具有中國特色的社會主義制度。 (12%)

7. 細閱以下三則有關中國人民解放軍的資料：

資料一：中華人民共和國憲法(1982)

> 第二十九條　中華人民共和國的武裝力量屬於人民。它的任務是鞏固國防，抵抗侵略，保衛祖國，保衛人民的和平勞動，參加國家建設事業，努力爲人民服務……
>
> 第五十九條　全國人民代表大會由省、自治區、直轄市和軍隊選出的代表組成……

資料二：節錄自《中華人民共和國政治制度》一書

> 中國的武裝力量，是國家整體利益和全體人民共同利益的忠實保衛者。對內，它維護國家的政治、經濟和社會秩序，而不是階級壓迫的工具；對外，它保衛着國家的安全，隨時準備抵禦外來的侵略和顛覆，維護世界和平。

資料三：近年全國人民代表大會代表構成情況表

人數百分比 / 屆別 / 身分	第五屆(1978年)		第六屆(1983年)		第七屆(1988年)		第八屆(1993年)	
	人數	百分比	人數	百分比	人數	百分比	人數	百分比
工農	1655	47.6%	791	26.6%	684	23.0%	612	20.6%
知識分子	523	15%	701	23.5%	697	23.5%	649	21.8%
幹部	468	13.5%	636	21.4%	733	24.7%	842	28.3%
解放軍	503	14.5%	267	9.0%	267	9.0%	267	9.0%
歸國華僑	35	1%	40	1.3%	49	1.6%	36	1.2%
其他	295	8.5%	543	18.2%	540	18.2%	572	19.2%
總計	3,479	100%	2,978	100%	2,970	100%	2,978	100%

試參考上述資料，討論人民解放軍在中國政治上所扮演的角色。 (25%)

Provided by dse.life

8. 細閱以下三項有關中國與香港經濟關係的資料：

資料一：九十年代初在中國的外來投資的來源分布情況

序號	按投資企業數目排序			按投資金額排序		
	國家或地區	投資企業數目(個)	比重(%)	國家或地區	投資金額(億美元)	比重(%)
1	香港	34,545	75.1	香港	325.58	62.2
2	台灣	3,609	8.6	美國	37.91	7.2
3	美國	1,944	4.6	台灣	29.86	5.7
4	日本	1,882	4.5	日本	28.54	5.5
5	新加坡	558	1.3	德國	10.85	2.1

資料二：中國與香港的貿易數據

項目 \ 年份	1993年	1994年	1995年
中國對香港的輸出總值	4,021億港元	4,709億港元	5,395億港元
中國從香港的入口總值	634億港元	610億港元	636億港元
中國與香港間的轉口貿易總值	2,746億港元	3,228億港元	3,840億港元

資料三：節錄自港督彭定康於1996年10月2日在立法局會議上所發表的施政報告

> 對於中國、亞洲，以至全人類來說，中國的經濟改革是一項極重要的發展。香港因中國開放門戶而得益，同時也在中國的改革開放進程中，發揮積極作用，爲中國帶來貢獻。香港一向是中國最大的外來投資者。港商在華南及中國其他地區投資設廠，建立生產設施，並協助管理工作。香港爲中國的和平改革提供了不少「軟件」，包括人才、服務和概念，也提供了不少資金。香港和中國有着互惠互利的關係。

試參考上述三項資料，分析香港近年在中國經濟發展上所擔當的角色。 (25%)

試卷完

Provided by dse.life