96-ASL
通識教育
(今日中國)

香港考試局
一九九六年香港高級程度會考

通識教育(今日中國) 高級補充程度

本試卷必須用中文作答
兩小時三十分鐘完卷(上午九時至上午十一時三十分)

1. 本卷設甲、乙、丙三組。甲、丙兩組各佔本單元分數25%，乙組則佔50%。
2. 考生須回答甲、乙兩組全部試題，並自丙組選答一題。考生宜分別用四十分鐘作答甲、丙兩組，及用七十分鐘作答乙組試題。
3. 各題答案須寫在同一答題簿內。
4. 每題佔分於題末括號內顯示，用以提示答案所需之篇幅；答案可爲一段或若干段。
5. 本科的著重點在測試考生的表達能力，以及能否以清晰、簡明及合乎邏輯的論據支持個人的觀點，而非背誦資料的能力。

甲組 *[佔本單元分數25%]*

本組各題全答。

1.

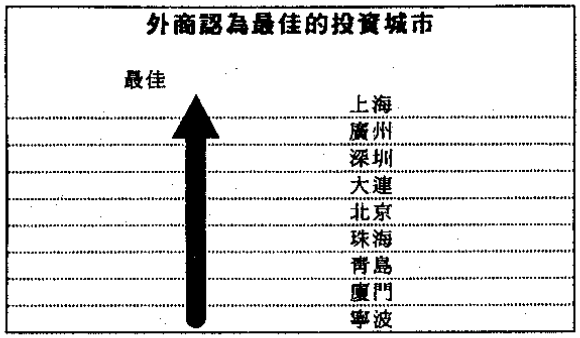

在1995年9月，2400多名在中國39個城市投資的外國商人(外商)選出了中國9個最佳的投資城市：

(a) 這些城市因具備什麼共同條件而得以成爲最佳的投資城市？ (5%)

(b) 外商的投資多集中在上述城市，這對中國的整體經濟發展有什麼影響？ (7%)

2. (a) 細閱下表有關中國及香港在1994年的人口資料：

國家/地區	人口		出生率	嬰兒夭折率	平均壽命
	百萬	男性/女性	(每一千人)	男性/女性(每千名嬰兒)	男性/女性(年)
中國	1,238.3	100/95	19.0	40/66	67.1/69.2
香港	5.9	100/94	12.7	6/5	76.8/83.8

中國的人口狀況，相對於香港來說，有些什麼不同之處？試根據上表資料加以分析。 (6%)

(b)

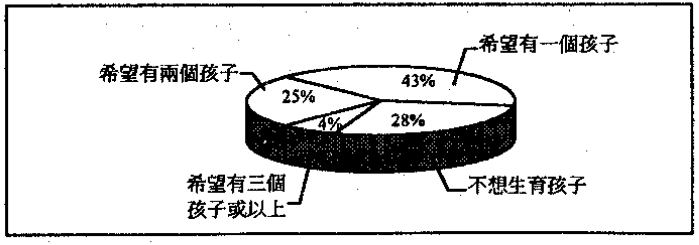

最近北京曾進行了一項有關年輕夫婦對生育看法的調查，結果如下：

試提出理由解釋這項調查結果所顯示的現象。 (7%)

Provided by dse.life

乙組 *[佔本單元分數50%]*

本組各題**全答**。

3. (a) 細閱下列有關中國科技研究的報章節錄及資料：

(報章節錄)

科技乃中國第一生產力
科研經費將獲大幅提升

中共中央和國務院昨天公布「關於加速科學技術進步的決定」(以下簡稱「決定」)，作爲中國在公元二千年以前科技工作的指導原則。

「決定」認爲「科學技術是第一生產力」，並計劃開展連串科技研究工作，目標爲改善電子資訊科技、發展高技術及其產業，並推進農業和農村科技進步。

「決定」亦承諾將全國科技研究(科研)經費佔國內生產總值*的比重，提高到1.5%。

近年來，中國科研經費在國內生產總值中所佔比重逐年下降，例如1992年的比重爲0.71%，1993年則爲0.62%，1994年更減爲0.5%。這些數字不但遠低於已開發國家的2.6%，同時也低於開發中國家的1%–2%的平均值，甚至連印度的0.9%也比不上。

由於國家財政困難，「決定」提出將科研由政府補助改爲由私人承擔。

*(*國內生產總值是一項指數，用以顯示某一個國家在一年內所生產的貨品及提供的服務總值。)*

表一：1994年中國及其他國家的科研及教育經費佔國內生產總值的比重

	佔國內生產總值的比重	
	科研經費	教育經費
中國	0.5%	2%
西方先進國家	3%	5.7%
中等發達國家	2.1%	4.4%
發展中國家	1%	2.6%

(i) 近年來，中國的科研經費在國內生產總值中所佔的比重，出現了上述報章節錄中第四段所描繪的情況。導致這情況的原因是什麼？ (10%)

(ii) (a)(i)所提及的情況對中國工業及農業的發展造成什麼影響？試加以分析。 (7%)

(iii) 中國自1978年以來採取開放政策，目的在拉近與先進國家在發展上的差距。表一所顯示的情況對中國在這方面的努力會造成什麼影響？試加以闡釋。 (8%)

(iv) 報章節錄末段所提出的辦法能否有效地增加中國對科技研究的投資？試解釋你的看法。 (10%)

(b) 下列爲某中國月刊所載有關吸引外商投資的廣告：

表二：吸引外商投資的廣告

單位	投資項目	所需資金(人民幣)	合作形式
周口化工廠	興建一座年產2萬公噸乳酸的化工廠	6千7百萬元	合營企業
周口製藥廠	興建一座年產30億粒藥丸的製藥廠	9千9百萬元	合營企業
周口天然食品工廠	興建一座年產12,000公噸飲料的食品廠	1千6百萬元	合營企業
周口紡織及漂染廠	擴充現有廠房，使年產量達1千萬公尺布疋	2千8百萬元	合營或外商全資擁有
周口市人民政府	興建周口市機場	3千萬元	合營企業

上表顯示中國多以合營企業形式來吸引外來投資。試參考表中所列的投資項目，討論透過以合營企業形式來取得外國科技的利弊。 (15%)

Provided by dse.life

丙組 *[佔本單元分數25%]*

選答一題。

4. 細閱下列有關「民主集中制」及西方「自由民主制」的詮釋資料：

資料一：「民主集中制」

「民主集中制」是黨和政府要遵從的組織原則。它強調中央的權力來自群眾，就是民主；權力由中央掌握，就是集中。在民主的基礎上實行集中；也在集中的指導下實現民主生活。「民主集中制」的基本內容是：各級領導機關和領導人員由民主選舉產生，並可按照一定的程序予以罷免或撤換；各級領導人必須向群眾負責，定期向群眾(通過他們的代表)報告工作，聆聽意見和接受監督；個人服從組織，少數服從多數，下級服從中央；一切方針、政策以及法規的制定，都要貫徹「從群眾中來，到群眾中去」，「集中起來，堅持下去」的原則。

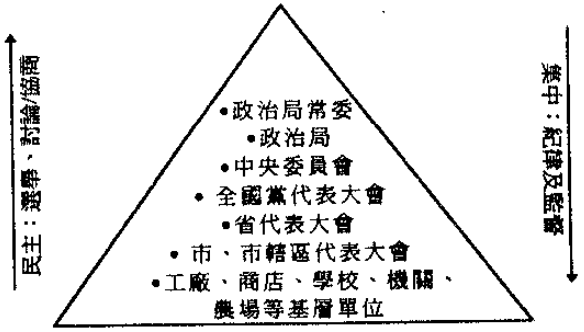

下圖反映中國共產黨的黨組織如何落實「民主集中制」：

資料二：西方「自由民主制」

一切管治國家的權力皆來自人民，政府是由人民授權去管理公務，最終向人民負責。根據這一原則，人民有權選出行政首長或推選代表進入議會。行政部門須向議會負責，亦即間接向人民負責。所有公職人員的任期均有規定，由人民定期選出，這是對掌權者的監督。

為什麼中國在國家組織及黨組織方面採用「民主集中制」而不採用西方的「自由民主制」？試參考上述資料加以討論。 (25%)

5. 以下是有關中國及香港經濟模式的一些資料：

表一：中國引導私營經濟發展的措施

六項措施引導私營經濟發展

中國從下列六個方面對私營經濟進行引導和管理：

- 創造一個多種經濟成分長期共存、共同發展、平等競爭的環境。
- 開拓國際市場，發展外向型企業。
- 積極發展為企業而服務的行業；發展為提高城市居民素質和生活質量而服務的行業。
- 加快發展中、西部及個體與私營經濟。
- 工商行政管理機關的工作重點，在於日常監督管理、個體工商戶驗照和私營企業年檢三方面。
- 支持個體工商戶、私營企業，減低國有企業佔全國工業生產的比重。(見下圖)

國有企業佔全國工業的比重

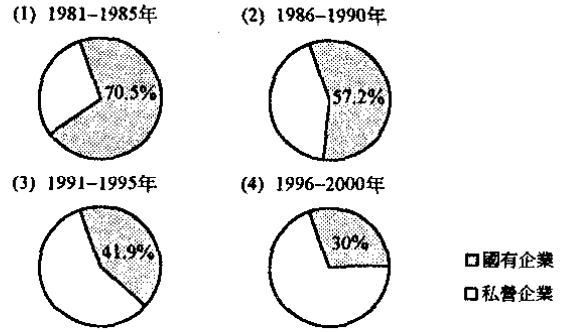

表二：香港政府開支佔本地生產總值的百分比

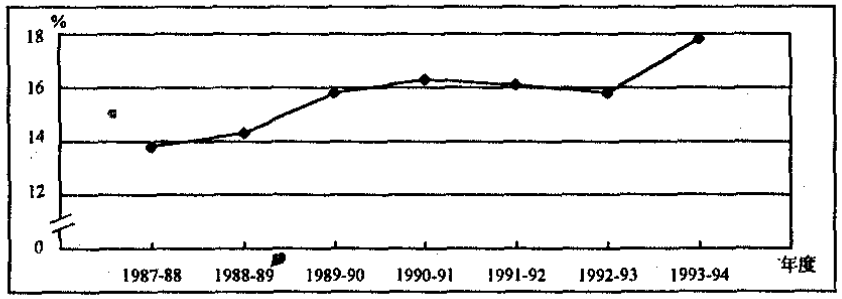

上述資料是否足以顯示中國現已偏離中央計劃經濟的模式，而香港則漸漸脫離資本主義的自由經濟模式？試加以分析。 (25%)

Provided by dse.life

6. 細閱下列有關中國及香港兩地對「無罪推定原則」的觀點：

> 香港的法制是奉行「無罪推定原則」，即被告在未有證據經法院定其有罪之前，先按無罪對待。控方有責任提出證據，證明被告有罪，而被告不須證明自己無罪。中國的司法部門不承認「無罪推定原則」，認爲應以「實事求是原則」來代替。實際上「無罪推定」與「實事求是」並非互相矛盾而不相容的。
>
> *[取材自中文大學出版的《中國法律——解說與實務》]*

中國和香港對「無罪推定原則」的不同觀點如何影響兩地司法體系的運作？試加以分析。 (25%)

7. 細閱下列兩則有關中國群眾運動的資料：

表一：1982年中華人民共和國憲法第二十七條

> .....一切國家機關和國家工作人員必須依靠人民的支持，經常保持同人民的密切關係，傾聽人民的意見和建議，接受人民的監督，努力爲人民服務。

表二：群眾運動的例子

群眾運動	時間	性質	目標
1. 反四人幫	1976-78年	糾正錯誤	批鬥黨內激進派
2. 四個現代化	自1978年	經濟	促進經濟發展
3. 反精神污染	1983-84年	意識形態	糾正開放政策及經濟改革帶來的一些歪風
4. 反資產階級自由化	1985-89年	意識形態	糾正開放政策及經濟改革帶來的一些歪風，並針對黨內的知識分子。

中華人民共和國憲法第二十七條反映出中國政府對群眾路線的看法。試根據表二所列及其他有關中國群眾運動的例子，分析群眾路線在什麼程度上能得以實踐。 (25%)

試卷完

Provided by dse.life